مدرسة بطريركيّة الرّوم الأرثوذكس المقدسيّة
الثّانوية- مأدبا

ورقة عمل رقم (6) / الأعداد8,9,10

الاسم:		المادة:	رياضيات
الصف:	الأول الأساسي	التاريخ:	2025 / 9 /

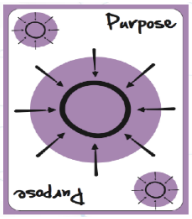

الأهداف:

-يميز الأعداد

8,9,10

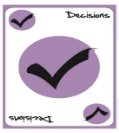

السؤال الأول:

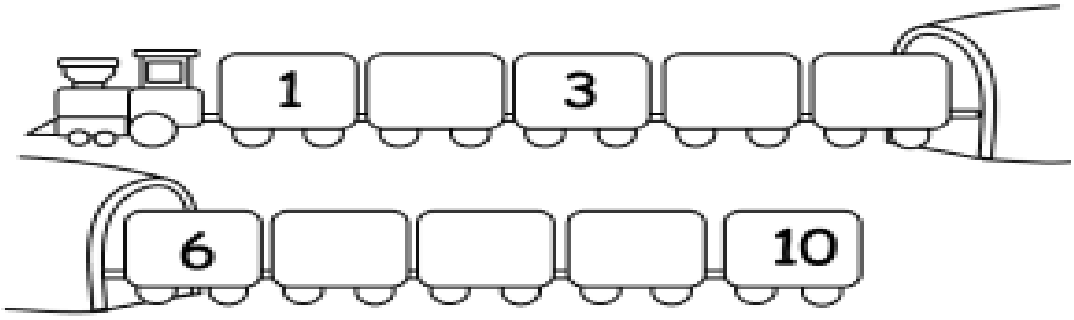

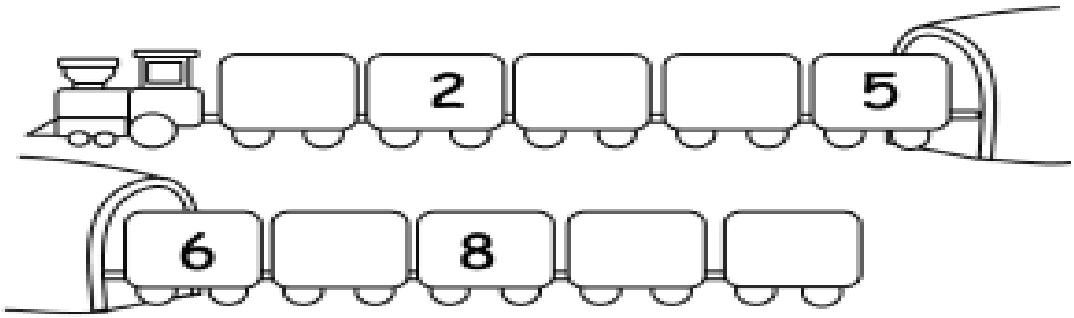

اكمل قطار الأعداد :

السؤال الثاني:أرسم عشرة دوائر:

السؤال الثالث:

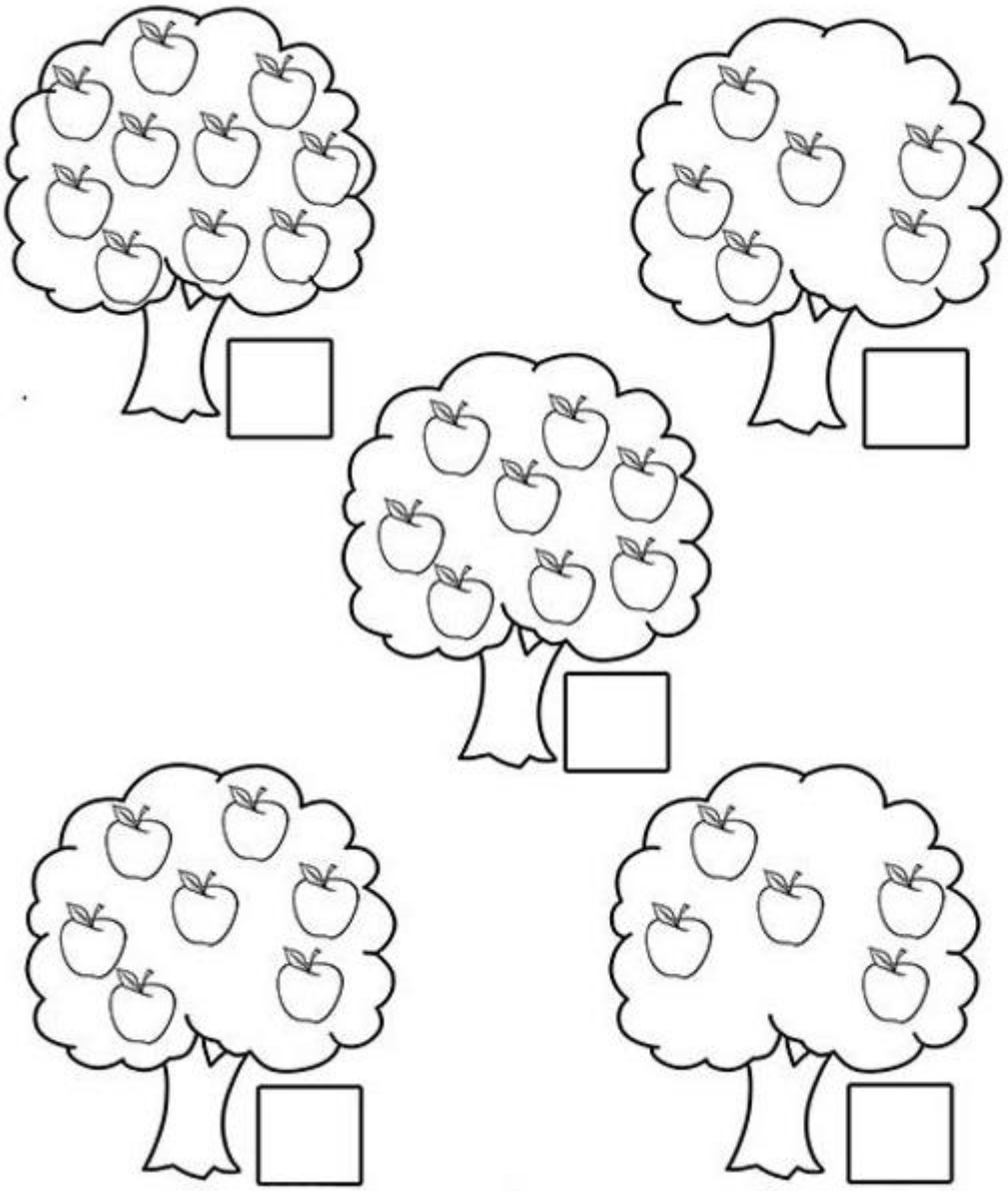

أعد التفاح على الشجرة ثم أكتب العدد في المربع :

معلمة المادة :روان كرادشة